Школьный этап всероссийской олимпиады школьников
2021-2022 учебного года по истории
5 класс
Продолжительность - 60 минут

1. Перед Вами список из десяти достопримечательностей. Четыре из них находятся в Московской области, три – в Москве, а три – за пределами России. Напишите верный вариант ответа для каждой из достопримечательностей.
Максимальное количество баллов за задание: 10

1. Собор Василия Блаженного _____
2. Троице-Сергиева лавра _____
3. Новоиерусалимский монастырь _____
4. Елисейские поля _____
5. Парк «Патриот» _____
6. Парк Победы на Поклонной горе _____
7. Киево-Печерская лавра _____
8. Новодевичий монастырь _____
9. Коломенский кремль _____
10. Афинский Акрополь _____

2. Перед Вами шесть наскальных изображений животных, выполненных нашими далёкими предками. Соотнесите каждый рисунок с животным, которое на нём изображено. Обратите внимание, что в списке животных есть четыре лишних элемента.
Максимальное количество баллов за задание: 12
b.

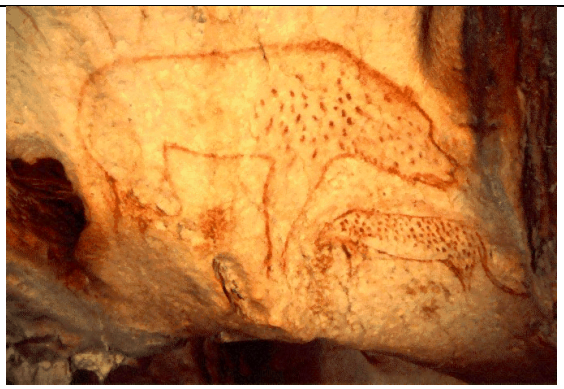 1	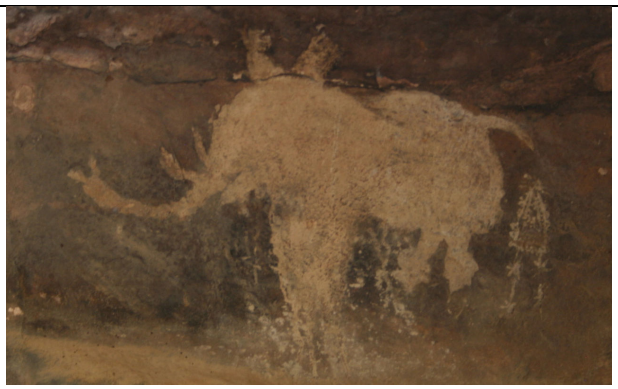 2

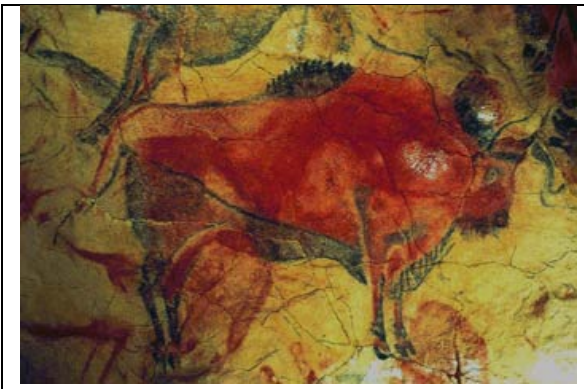 3	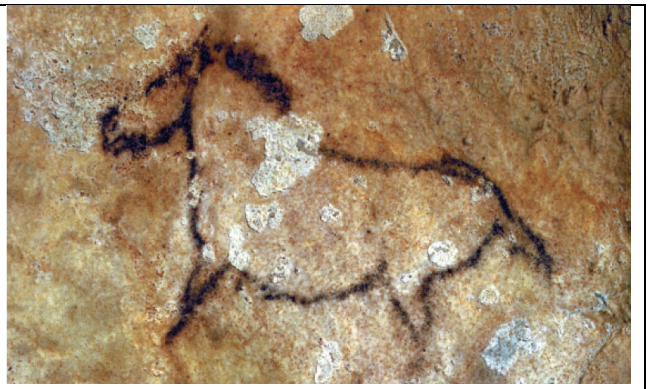 4
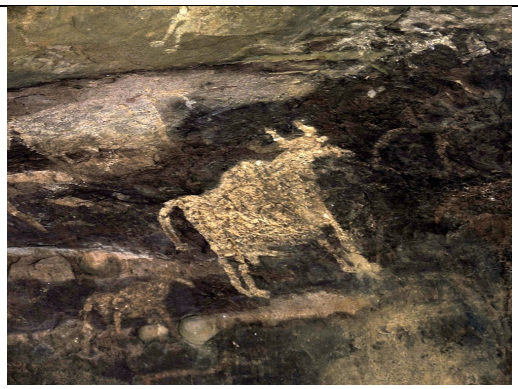 5	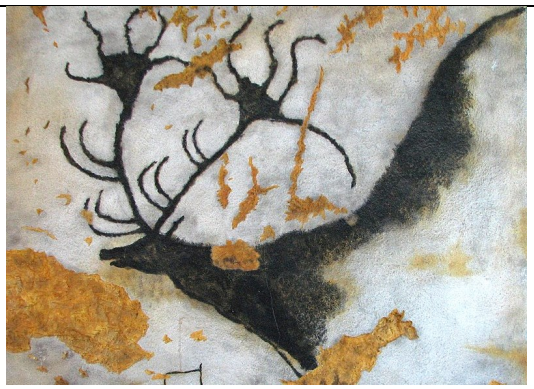 6

Животные:

- Бегемот
- Гиена
- Жираф
- Зубр (бизон)
- Коза
- Корова
- Лошадь
- Носорог
- Олень
- Слон

1	2	3	4	5	6

3. Перед Вами три отрывка из научно-популярной статьи археолога Владислава Житенёва. В каждом отрывке пропущено по одному слову или словосочетанию. Обведите нужный вариант ответа.

Максимальное количество баллов за задание: 14

1. *«Говорить о первых признаках собственно искусства сложно. Они появляются, видимо, практически одновременно у неандертальцев и*

кроманьонцев – около _____ лет назад. В определённый момент они начинают сосуществовать, и тогда же появляются погребения, причем в современном смысле – ритуальные, а не гигиенические. Кроме того, появляются украшения»

А) 100 тысяч

Б) 300 тысяч

В) 500 тысяч

Г) 700 тысяч

2. *«О музыке в каменном веке мы знаем немного. Долгое время существовал миф о так называемой неандертальской флейте, но в результате оказалось, что это просто _____. Первые более-менее достоверные флейты появляются у сапиенсов и датируются временем около 40 тысяч лет назад»*

А) потерянный воином наконечник копья

Б) бивень детёныша мамонта

В) погрызенная гиенами кость

Г) истлевший сук дерева

3. *«У сапиенсов около 100 тысяч лет назад появляются украшения из раковин. Получается, люди шли к воде, брали _____ на обед и там же собирали раковины, чтобы украсить себя»*

А) кальмаров

Б) крабов

В) улиток

Г) креветок

4. *«…В Европе они [неандертальцы] добывали крупных хищных птиц, на которых было непросто охотиться, – скажем, _____, орла и беркута. При этом мы знаем, что их не употребляли в пищу, а, например, отрезали когтевые фаланги или перья: на костях оставался след, по которому понятно, что с птицы снимали перья. Возможно, они украшали себя перьями, а также ожерельями из когтей птиц»*

А) дрофу

Б) тетерева

В) грифа

Г) пеликана

5. *«Мы видим уникальные произведения искусства, скажем, на территории нашей страны около _____ океана, куда впадает река Яна. И разумеется, там вечная мерзлота, поэтому туда практически никто не отправляется»*

А) Атлантического

Б) Индийского

В) Северного Ледовитого

Г) Тихого

6. *«Краска как таковая была известна и раньше, ведь нужно было дубить _____, красить волосы и кожу в гигиенических целях: нашлёпки из*

охры отпугивают насекомых, мух и различных паразитов. Некоторые племена в Африке делают так до сих пор»

А) древесину

Б) камни

В) кости

Г) шкуры

7. *«Люди расселялись по континентам неодновременно, в разные временные промежутки, а _____ сапиенсы освоили вообще в последнюю очередь: сначала они направились в Юго-Восточную Азию»*

А) Африку

Б) Европу

В) Австралию

Г) Антарктиду

4.

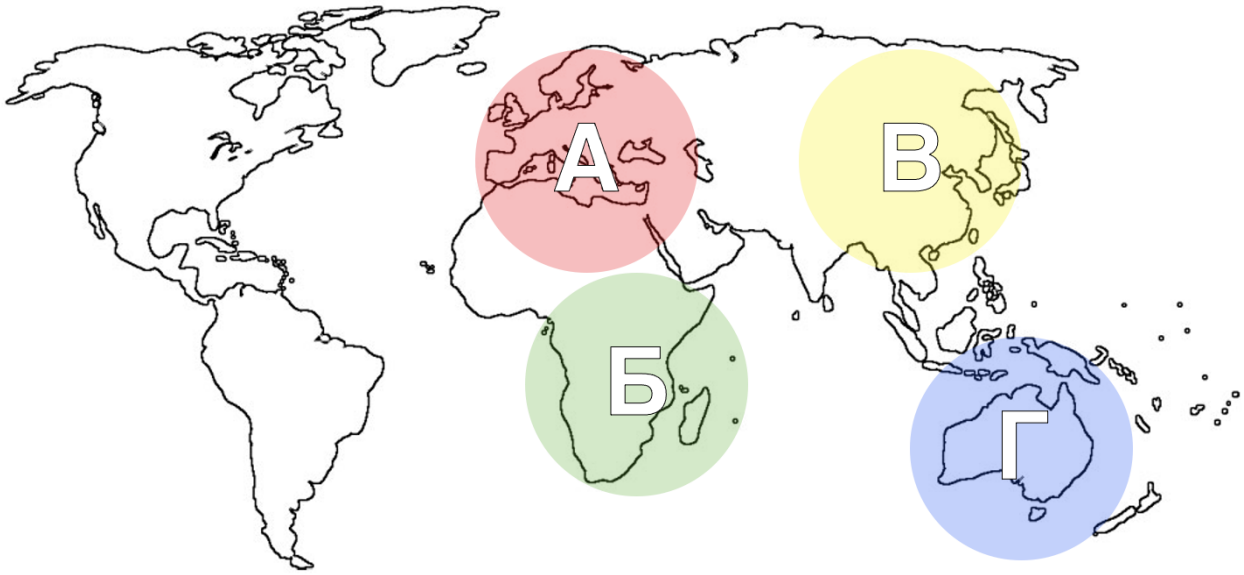

Перед Вами карта мира, на которой выделены четыре условных зоны – «А», «Б», «В» и «Г». Ниже приведён перечень утверждений об этих зонах. Напишите, какие из них верны, а какие – нет.

Максимальное количество баллов за задание: 16

1. Зона «А» охватывает ареал обитания неандертальцев.
2. Территория, которую принято считать прародиной человека, входит в зону «В».
3. Территория, охваченная зоной «Г», была заселена позже, чем Америка.
4. Пещерная живопись была впервые обнаружена в конце XIX века в зоне «Б».
5. После раскола Пангеи зона «Б» вошла в состав суперконтинента Гондвана.
6. Зона «А» охватывает Средиземное море лишь частично.
7. В зоне «В» был обнаружен синантроп.
8. Зона «Г» охватывает материк, который европейцы открыли последним.

1	2	3	4	5	6	7	8

5. В этом году Вам ещё только предстоит познакомиться с историей древних цивилизаций, но многие образы, связанные с ними, Вам наверняка уже известны. Соотнесите регионы, где развивались древние цивилизации, с рядами понятий, которые к этим цивилизациям относятся.

Максимальное количество баллов за задание: 14

ЦИВИЛИЗАЦИИ:

1. Древний Египет
2. Месопотамия
3. Древняя Индия
4. Древний Китай
5. Древняя Греция
6. Древний Рим
7. Доколумбова Америка

РЯДЫ ПОНЯТИЙ:

А. Евфрат, клинопись, законы Хаммурапи
Б. Парфенон, агора, реформы Солона
В. Мачу-Пикчу, календарь майя, ацтеки
Г. Янцзы, Терракотовая армия, Сын Неба
Д. Нефертити, папирус, Долина царей
Е. Ганг, брахманы, Чандрагупта
Ж. Солдатские императоры, патриции, Геркуланум

1	2	3	4	5	6	7

6. Неотъемлемая часть ремесла историка – расшифровка рукописных памятников прошлых веков. Перед Вами фрагменты русского летописного свода с мужскими и женскими именами. Напишите эти имена в современных русскоязычных вариантах их написания.

Максимальное количество баллов за задание: 12

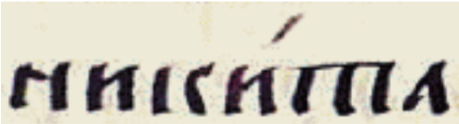
1

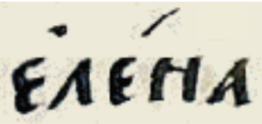
2

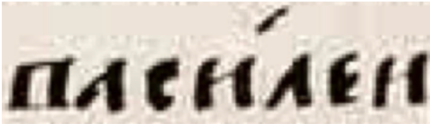
3

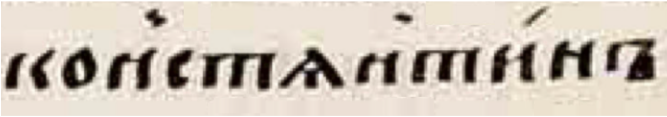
4

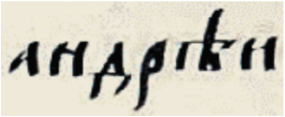
5

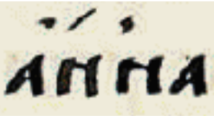
6

1._____
2._____
3._____
4._____
5._____
6._____

7. В своём исследовании историк должен опираться на источники – документы той эпохи, которую он изучает. Перед Вами два списка – тем исследований и исторических источников. Соотнесите каждую тему с источником, который поможет в её изучении.

Максимальное количество баллов за задание: 12

ТЕМЫ:	ИСТОЧНИКИ:
1. «Римская армия в I веке до нашей эры» 2. «Причины распада империи Карла Великого» 3. «Политические взгляды русского царя в XVI веке» 4. «Внешняя политика Екатерины II» 5. «Настроения в русской армии во время Бородинского сражения» 6. «Советское руководство в годы Великой Отечественной войны»	А. Переписка Ивана Грозного и Андрея Курбского Б. «Анналы королевства франков» В. Записки генерала А. П. Ермолова Г. Журналы записей лиц, принятых И. В. Сталиным в Кремле Д. «Записки о Галльской войне» Гая Юлия Цезаря Е. Мирный договор между Россией и Турцией (1774)

1	2	3	4	5	6

8. Перед Вами почтовые карточки, посвящённые двум Городам-героям – Ленинграду и Минску. Ниже приведены пять утверждений об этих городах. Ваша задача – определить, к какому городу относится каждое утверждение – к городу № 1, к городу № 2 или ни к одному из них.

Максимальное количество баллов за задание: 10

1

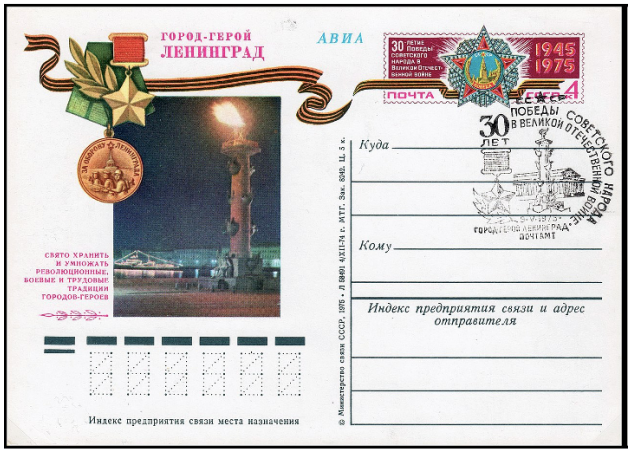

2

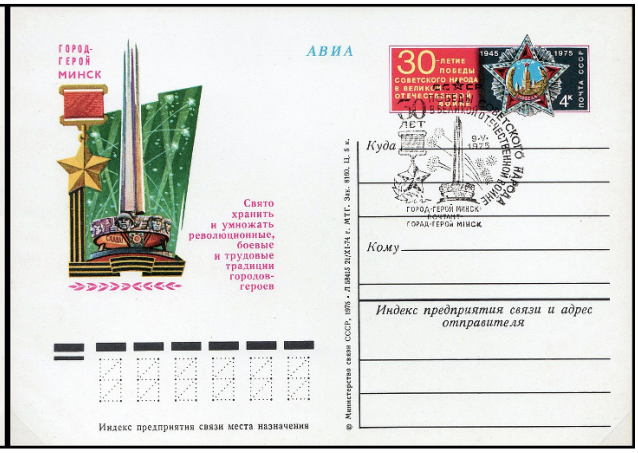

1. В настоящее время этот город носит то же название, что и во время Великой Отечественной войны. _____

2. В настоящее время этот город не входит в состав России. _____
3. Этот город никогда не был столицей государства. _____
4. В годы Великой Отечественной войны этот город пережил вражескую блокаду. _____
5. По территории этого города протекает река Нева. _____